Wszystkie arkusze maturalne znajdziesz na stronie: arkuszematuralne.pl

Centralna Komisja Egzaminacyjna

Arkusz zawiera informacje prawnie chronione do momentu rozpoczęcia egzaminu.

Układ graficzny © CKE 2010

**WPISUJE ZDAJĄCY**

**KOD** **PESEL**

*Miejsce na naklejkę z kodem*

dysleksja

# EGZAMIN MATURALNY Z MATEMATYKI

## POZIOM ROZSZERZONY

**MAJ 2012**

1. Sprawdź, czy arkusz egzaminacyjny zawiera 19 stron (zadania 1 – 11). Ewentualny brak zgłoś przewodniczącemu zespołu nadzorującego egzamin.
2. Rozwiązania zadań i odpowiedzi wpisuj w miejscu na to przeznaczonym.
3. Pamiętaj, że pominięcie argumentacji lub istotnych obliczeń w rozwiązaniu zadania otwartego może spowodować, że za to rozwiązanie nie będziesz mógł dostać pełnej liczby punktów.
4. Pisz czytelnie i używaj tylko długopisu lub pióra z czarnym tuszem lub atramentem.
5. Nie używaj korektora, a błędne zapisy wyraźnie przekreśl.
6. Pamiętaj, że zapisy w brudnopisie nie będą oceniane.
7. Możesz korzystać z zestawu wzorów matematycznych, cyrkla i linijki oraz kalkulatora.
8. Na tej stronie oraz na karcie odpowiedzi wpisz swój numer PESEL i przyklej naklejkę z kodem.
9. Nie wpisuj żadnych znaków w części przeznaczonej dla egzaminatora.

**Czas pracy: 180 minut**

**Liczba punktów do uzyskania: 50**

MMA-R1_1P-122

## Zadanie 1. *(4 pkt)*

Wyznacz cztery kolejne liczby całkowite takie, że największa z nich jest równa sumie kwadratów trzech pozostałych liczb.

Wszystkie arkusze maturalne znajdziesz na stronie: arkuszematuralne.pl

Wszystkie arkusze maturalne znajdziesz na stronie: arkuszematuralne.pl

Odpowiedź: ..... .

| | | |
|---|---|---|
| **Wypełnia egzaminator** | **Nr zadania** | **1.** |
| | **Maks. liczba pkt** | **4** |
| | **Uzyskana liczba pkt** | |

## Zadanie 2. *(4 pkt)*

Rozwiąż nierówność $x^4 + x^2 \geq 2x$.

Odpowiedź: ..... .

Wszystkie arkusze maturalne znajdziesz na stronie: arkuszematuralne.pl

## Zadanie 3. *(4 pkt)*

Rozwiąż równanie $\cos 2x + 2 = 3\cos x$ .

Odpowiedź: ..... .

| Wypełnia egzaminator | Nr zadania | 2. | 3. |
|---|---|---|---|
| | Maks. liczba pkt | 4 | 4 |
| | Uzyskana liczba pkt | | |

Wszystkie arkusze maturalne znajdziesz na stronie: arkuszematuralne.pl

## Zadanie 4. *(6 pkt)*

Oblicz wszystkie wartości parametru $m$, dla których równanie $x^2-(m+2)x+m+4=0$ ma dwa różne pierwiastki rzeczywiste $x_1, x_2$ takie, że $x_1^4+x_2^4=4m^3+6m^2-32m+12$.

Wszystkie arkusze maturalne znajdziesz na stronie: arkuszematuralne.pl

Wszystkie arkusze maturalne znajdziesz na stronie: arkuszematuralne.pl

Odpowiedź: ..... .

| Wypełnia egzaminator | Nr zadania | 4. |
|---|---|---|
| | Maks. liczba pkt | 6 |
| | Uzyskana liczba pkt | |

## Zadanie 5. *(6 pkt)*

Trzy liczby tworzą ciąg geometryczny. Jeżeli do drugiej liczby dodamy 8, to ciąg ten zmieni się w arytmetyczny. Jeżeli zaś do ostatniej liczby nowego ciągu arytmetycznego dodamy 64, to tak otrzymany ciąg będzie znów geometryczny. Znajdź te liczby. Uwzględnij wszystkie możliwości.

Wszystkie arkusze maturalne znajdziesz na stronie: arkuszematuralne.pl

Wszystkie arkusze maturalne znajdziesz na stronie: arkuszematuralne.pl

Odpowiedź: ..... .

| | | |
|---|---|---|
| **Wypełnia egzaminator** | **Nr zadania** | **5.** |
| | **Maks. liczba pkt** | **6** |
| | **Uzyskana liczba pkt** | |

## Zadanie 6. *(6 pkt)*

W układzie współrzędnych rozważmy wszystkie punkty $P$ postaci: $P=\left(\frac{1}{2}m+\frac{5}{2},m\right)$, gdzie $m\in\langle -1,7\rangle$. Oblicz najmniejszą i największą wartość $|PQ|^2$, gdzie $Q=\left(\frac{55}{2},0\right)$.

Wszystkie arkusze maturalne znajdziesz na stronie: arkuszematuralne.pl

Wszystkie arkusze maturalne znajdziesz na stronie: arkuszematuralne.pl

Odpowiedź: ..... .

| | | |
|---|---|---|
| **Wypełnia egzaminator** | **Nr zadania** | **6.** |
| | **Maks. liczba pkt** | **6** |
| | **Uzyskana liczba pkt** | |

## Zadanie 7. *(3 pkt)*

Udowodnij, że jeżeli $a+b \geq 0$, to prawdziwa jest nierówność $a^3+b^3 \geq a^2b+ab^2$.

Wszystkie arkusze maturalne znajdziesz na stronie: arkuszematuralne.pl

## Zadanie 8. *(4 pkt)*

Oblicz, ile jest liczb naturalnych ośmiocyfrowych takich, że iloczyn cyfr w ich zapisie dziesiętnym jest równy 12.

Odpowiedź: ..... .

| Wypełnia egzaminator | Nr zadania | 7. | 8. |
|---|---|---|---|
| | Maks. liczba pkt | 3 | 4 |
| | Uzyskana liczba pkt | | |

Wszystkie arkusze maturalne znajdziesz na stronie: arkuszematuralne.pl

## Zadanie 9. *(5 pkt)*

Dany jest prostokąt *ABCD*, w którym $|AB| = a$, $|BC| = b$ i $a > b$. Odcinek *AE* jest wysokością trójkąta *DAB* opuszczoną na jego bok *BD*. Wyraź pole trójkąta *AED* za pomocą *a* i *b*.

Wszystkie arkusze maturalne znajdziesz na stronie: arkuszematuralne.pl

Wszystkie arkusze maturalne znajdziesz na stronie: arkuszematuralne.pl

Odpowiedź: ..... .

| | | |
|---|---|---|
| **Wypełnia egzaminator** | **Nr zadania** | **9.** |
| | **Maks. liczba pkt** | **5** |
| | **Uzyskana liczba pkt** | |

## Zadanie 10. *(5 pkt)*

Podstawą ostrosłupa $ABCS$ jest trójkąt równoramienny $ABC$. Krawędź $AS$ jest wysokością ostrosłupa oraz $|AS| = 8\sqrt{210}$, $|BS| = 118$, $|CS| = 131$. Oblicz objętość tego ostrosłupa.

Wszystkie arkusze maturalne znajdziesz na stronie: arkuszematuralne.pl

Wszystkie arkusze maturalne znajdziesz na stronie: arkuszematuralne.pl

Odpowiedź: ..... .

| | | |
|---|---|---|
| **Wypełnia egzaminator** | **Nr zadania** | **10.** |
| | **Maks. liczba pkt** | **5** |
| | **Uzyskana liczba pkt** | |

## Zadanie 11. *(3 pkt)*

Zdarzenia losowe *A, B* są zawarte w $\Omega$ oraz $P(A \cap B') = 0,7$ ($A'$ oznacza zdarzenie przeciwne do zdarzenia $A$, $B'$ oznacza zdarzenie przeciwne do zdarzenia *B*).
Wykaż, że $P(A' \cap B) \leq 0,3$.

| Wypełnia egzaminator | Nr zadania | 11. |
|---|---|---|
| | Maks. liczba pkt | 3 |
| | Uzyskana liczba pkt | |

Wszystkie arkusze maturalne znajdziesz na stronie: arkuszematuralne.pl

# BRUDNOPIS

Wszystkie arkusze maturalne znajdziesz na stronie: arkuszematuralne.pl