Centralna Komisja Egzaminacyjna

Arkusz zawiera informacje prawnie chronione do momentu rozpoczęcia egzaminu.

Układ graficzny © CKE 2010

Wszystkie arkusze maturalne znajdziesz na stronie: arkuszematuralne.pl

WPISUJE ZDAJĄCY

KOD **PESEL**

Miejsce na naklejkę z kodem

☐ dysleksja

EGZAMIN MATURALNY Z MATEMATYKI

POZIOM ROZSZERZONY

MAJ 2013

Czas pracy: 180 minut

1. Sprawdź, czy arkusz egzaminacyjny zawiera 20 stron (zadania 1 – 12). Ewentualny brak zgłoś przewodniczącemu zespołu nadzorującego egzamin.
2. Rozwiązania zadań i odpowiedzi wpisuj w miejscu na to przeznaczonym.
3. Pamiętaj, że pominięcie argumentacji lub istotnych obliczeń w rozwiązaniu zadania otwartego może spowodować, że za to rozwiązanie nie będziesz mógł dostać pełnej liczby punktów.
4. Pisz czytelnie i używaj tylko długopisu lub pióra z czarnym tuszem lub atramentem.
5. Nie używaj korektora, a błędne zapisy wyraźnie przekreśl.
6. Pamiętaj, że zapisy w brudnopisie nie będą oceniane.
7. Możesz korzystać z zestawu wzorów matematycznych, cyrkla i linijki oraz kalkulatora.
8. Na tej stronie oraz na karcie odpowiedzi wpisz swój numer PESEL i przyklej naklejkę z kodem.
9. Nie wpisuj żadnych znaków w części przeznaczonej dla egzaminatora.

Liczba punktów do uzyskania: 50

MMA-R1_1P-132

Zadanie 1. *(4 pkt)*

Rozwiąż nierówność $|2x-5|-|x+4| \le 2-2x$.

Odpowiedź: ..... .

Wszystkie arkusze maturalne znajdziesz na stronie: arkuszematuralne.pl

Zadanie 2. *(4 pkt)*

Trapez równoramienny $ABCD$ o podstawach AB i CD jest opisany na okręgu o promieniu r. Wykaż, że $4r^2 = |AB| \cdot |CD|$.

Wypełnia egzaminator	Nr zadania	1.	2.
	Maks. liczba pkt	4	4
	Uzyskana liczba pkt		

Wszystkie arkusze maturalne znajdziesz na stronie: arkuszematuralne.pl

Zadanie 3. *(3 pkt)*

Oblicz, ile jest liczb naturalnych sześciocyfrowych, w zapisie których występuje dokładnie trzy razy cyfra 0 i dokładnie raz występuje cyfra 5.

Wszystkie arkusze maturalne znajdziesz na stronie: arkuszematuralne.pl

Wszystkie arkusze maturalne znajdziesz na stronie: arkuszematuralne.pl

Odpowiedź: ..... .

Wypełnia egzaminator	**Nr zadania**	**3.**
	Maks. liczba pkt	**3**
	Uzyskana liczba pkt	

Zadanie 4. *(4 pkt)*

Rozwiąż równanie $\cos 2x + \cos x + 1 = 0$ dla $x \in \langle 0, 2\pi \rangle$.

Odpowiedź: ..... .

Wszystkie arkusze maturalne znajdziesz na stronie: arkuszematuralne.pl

Zadanie 5. *(5 pkt)*

Ciąg liczbowy (a, b, c) jest arytmetyczny i $a+b+c=33$, natomiast ciąg $(a-1, b+5, c+19)$ jest geometryczny. Oblicz a, b, c.

Odpowiedź: ..... .

Wypełnia egzaminator	Nr zadania	4.	5.
	Maks. liczba pkt	4	5
	Uzyskana liczba pkt		

Wszystkie arkusze maturalne znajdziesz na stronie: arkuszematuralne.pl

Zadanie 6. *(6 pkt)*

Wyznacz wszystkie wartości parametru m, dla których równanie $x^2+2(1-m)x+m^2-m=0$ ma dwa różne rozwiązania rzeczywiste x_1, x_2 spełniające warunek $x_1\cdot x_2\le 6m\le x_1^2+x_2^2$.

Wszystkie arkusze maturalne znajdziesz na stronie: arkuszematuralne.pl

Wszystkie arkusze maturalne znajdziesz na stronie: arkuszematuralne.pl

Odpowiedź: ..... .

Wypełnia egzaminator	**Nr zadania**	**6.**
	Maks. liczba pkt	**6**
	Uzyskana liczba pkt	

Zadanie 7. *(4 pkt)*

Prosta o równaniu $3x-4y-36=0$ przecina okrąg o środku $S=(3,12)$ w punktach A i B. Długość odcinka AB jest równa 40. Wyznacz równanie tego okręgu.

Wszystkie arkusze maturalne znajdziesz na stronie: arkuszematuralne.pl

Wszystkie arkusze maturalne znajdziesz na stronie: arkuszematuralne.pl

Odpowiedź: ..... .

Wypełnia egzaminator	**Nr zadania**	**7.**
	Maks. liczba pkt	**4**
	Uzyskana liczba pkt	

Zadanie 8. *(4 pkt)*

Reszta z dzielenia wielomianu $W(x) = 4x^3 - 5x^2 - 23x + m$ przez dwumian $x + 1$ jest równa 20. Oblicz wartość współczynnika m oraz pierwiastki tego wielomianu.

Odpowiedź: .....

Wszystkie arkusze maturalne znajdziesz na stronie: arkuszematuralne.pl

Zadanie 9. *(5 pkt)*

Dany jest trójkąt *ABC*, w którym $|AC| = 17$ i $|BC| = 10$. Na boku *AB* leży punkt *D* taki, że $|AD| : |DB| = 3 : 4$ oraz $|DC| = 10$. Oblicz pole trójkąta *ABC*.

Odpowiedź: ..... .

Wypełnia egzaminator	Nr zadania	8.	9.
	Maks. liczba pkt	4	5
	Uzyskana liczba pkt		

Wszystkie arkusze maturalne znajdziesz na stronie: arkuszematuralne.pl

Zadanie 10. *(4 pkt)*

W ostrosłupie $ABCS$ podstawa ABC jest trójkątem równobocznym o boku długości a. Krawędź AS jest prostopadła do płaszczyzny podstawy. Odległość wierzchołka A od ściany BCS jest równa d. Wyznacz objętość tego ostrosłupa.

Wszystkie arkusze maturalne znajdziesz na stronie: arkuszematuralne.pl

Wszystkie arkusze maturalne znajdziesz na stronie: arkuszematuralne.pl

Odpowiedź: ..... .

Wypełnia egzaminator	**Nr zadania**	**10.**
	Maks. liczba pkt	**4**
	Uzyskana liczba pkt	

Zadanie 11. *(4 pkt)*

Rzucamy cztery razy symetryczną sześcienną kostką do gry. Oblicz prawdopodobieństwo zdarzenia polegającego na tym, że iloczyn liczb oczek otrzymanych we wszystkich czterech rzutach będzie równy 60.

Wszystkie arkusze maturalne znajdziesz na stronie: arkuszematuralne.pl

Wszystkie arkusze maturalne znajdziesz na stronie: arkuszematuralne.pl

Odpowiedź: ..... .

Wypełnia egzaminator	**Nr zadania**	**11.**
	Maks. liczba pkt	**4**
	Uzyskana liczba pkt	

Zadanie 12.

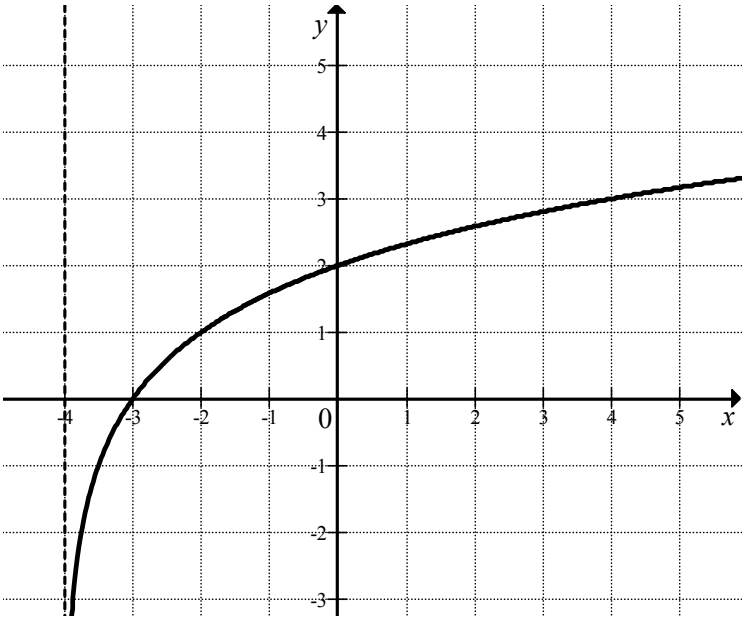

(3 pkt)

Na rysunku przedstawiony jest fragment wykresu funkcji logarytmicznej f określonej wzorem $f(x) = \log_2(x - p)$.

a) Podaj wartość p.

b) Narysuj wykres funkcji określonej wzorem $y = |f(x)|$.

c) Podaj wszystkie wartości parametru m, dla których równanie $|f(x)| = m$ ma dwa rozwiązania o przeciwnych znakach.

Wszystkie arkusze maturalne znajdziesz na stronie: arkuszematuralne.pl

Wszystkie arkusze maturalne znajdziesz na stronie: arkuszematuralne.pl

Odpowiedź: ..... .

Wypełnia egzaminator	**Nr zadania**	**12.**
	Maks. liczba pkt	**3**
	Uzyskana liczba pkt	

BRUDNOPIS

Wszystkie arkusze maturalne znajdziesz na stronie: arkuszematuralne.pl